תַּרְגִּילֵי חֶשְׁבּוֹן

בַּחֲנוּת הַשְׁכּוּנָתִית מוֹכְרִים אֶת הַצַּעֲצוּעִים הָאֵלֶּה:

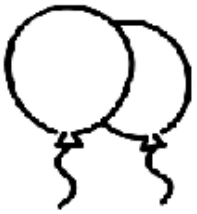

3 שְׁקָלִים —

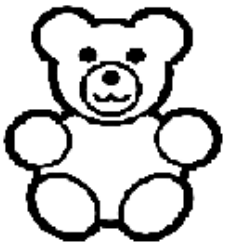

13 שְׁקָלִים —

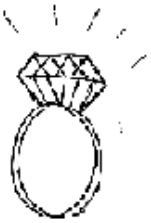

5 שְׁקָלִים —

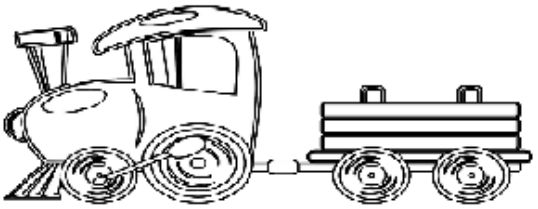

16 שְׁקָלִים —

פִּתְרוּ אֶת הַתַּרְגִּילִים:

20 - 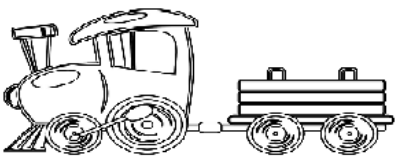 = _____

לחוברות הכנה למבחני איתור מחוננים בכיתה ב' היכנסו לאתר **גאונצ'יק** – https://gaonchik.co.il
לקורס הכנה אונליין למבחני איתור מחוננים בכיתה ב' היכנסו לאתר **לומדניה** – https://lomdania.co.il

כל הזכויות שמורות לגאונצ'יק ©. אין להעתיק, לשכפל, להפיץ או להעביר לאחרים ללא אישור מפורש

הכנה למבחני האיתור למחוננים

20 - 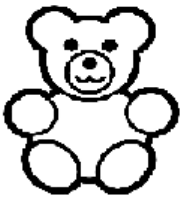 = _____

12 - 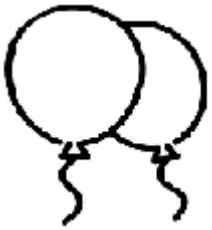 = _____

15 - 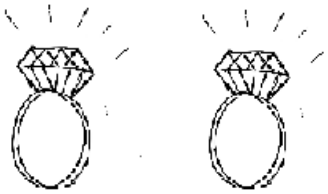 = _____

12 - 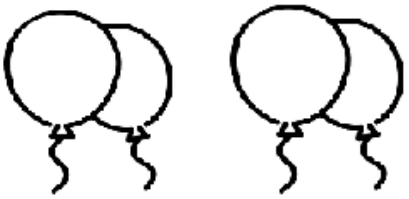 = _____

17 - 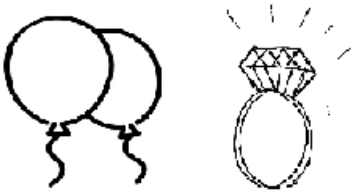 = _____

לחוברות הכנה למבחני איתור מחוננים בכיתה ב' היכנסו לאתר **גאונצ'יק** – https://gaonchik.co.il
לקורס הכנה אונליין למבחני איתור מחוננים בכיתה ב' היכנסו לאתר **לומדניה** – https://lomdania.co.il

כל הזכויות שמורות לגאונצ'יק ©. אין להעתיק, לשכפל, להפיץ או להעביר לאחרים ללא אישור מפורש